Занятие 14

1

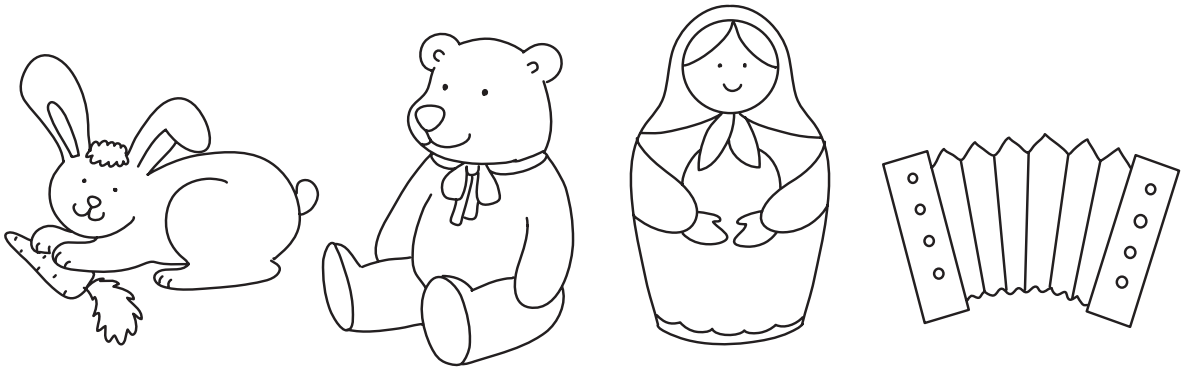

Напиши в квадрате под каждой картинкой цифры по порядку. Раскрась третью, пятую по счёту игрушку.

1,2,3

2

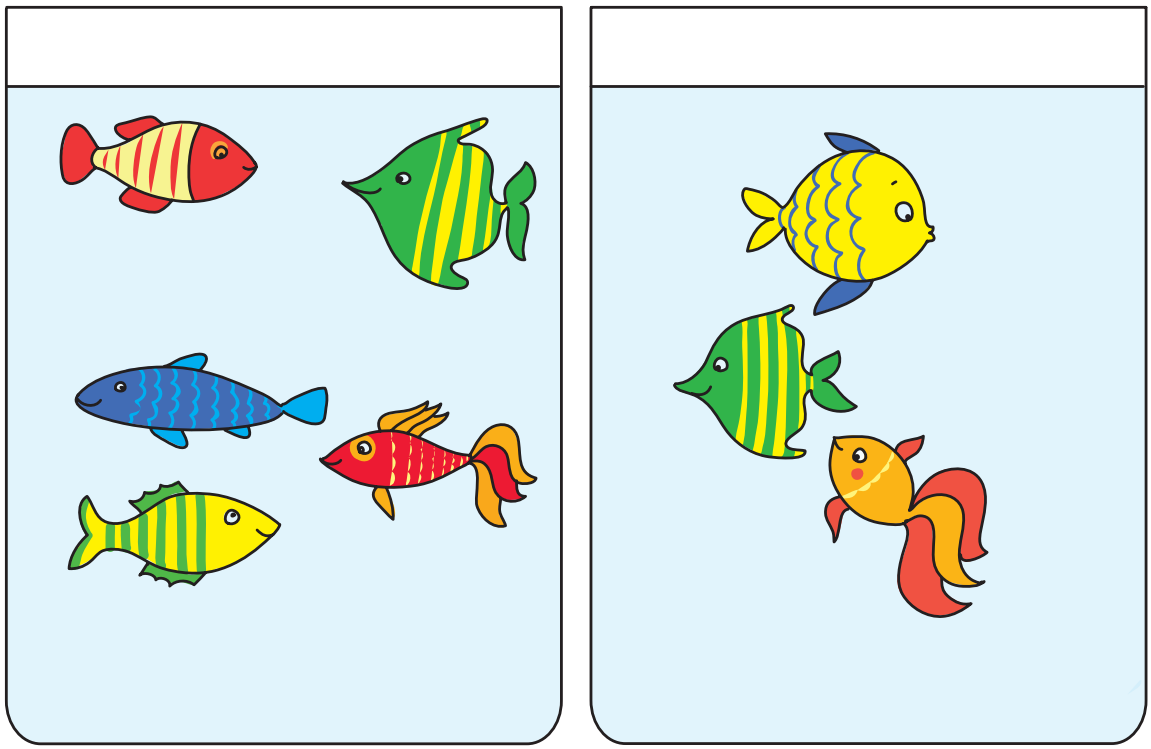

Дорисуй рыбок в аквариумах, чтобы в каждом их стало по восемь. Напиши, сколько рыбок дорисовал(а). Прочитай записи.

1,2,3

5 + ☐ = 8

3 + ☐ = 8