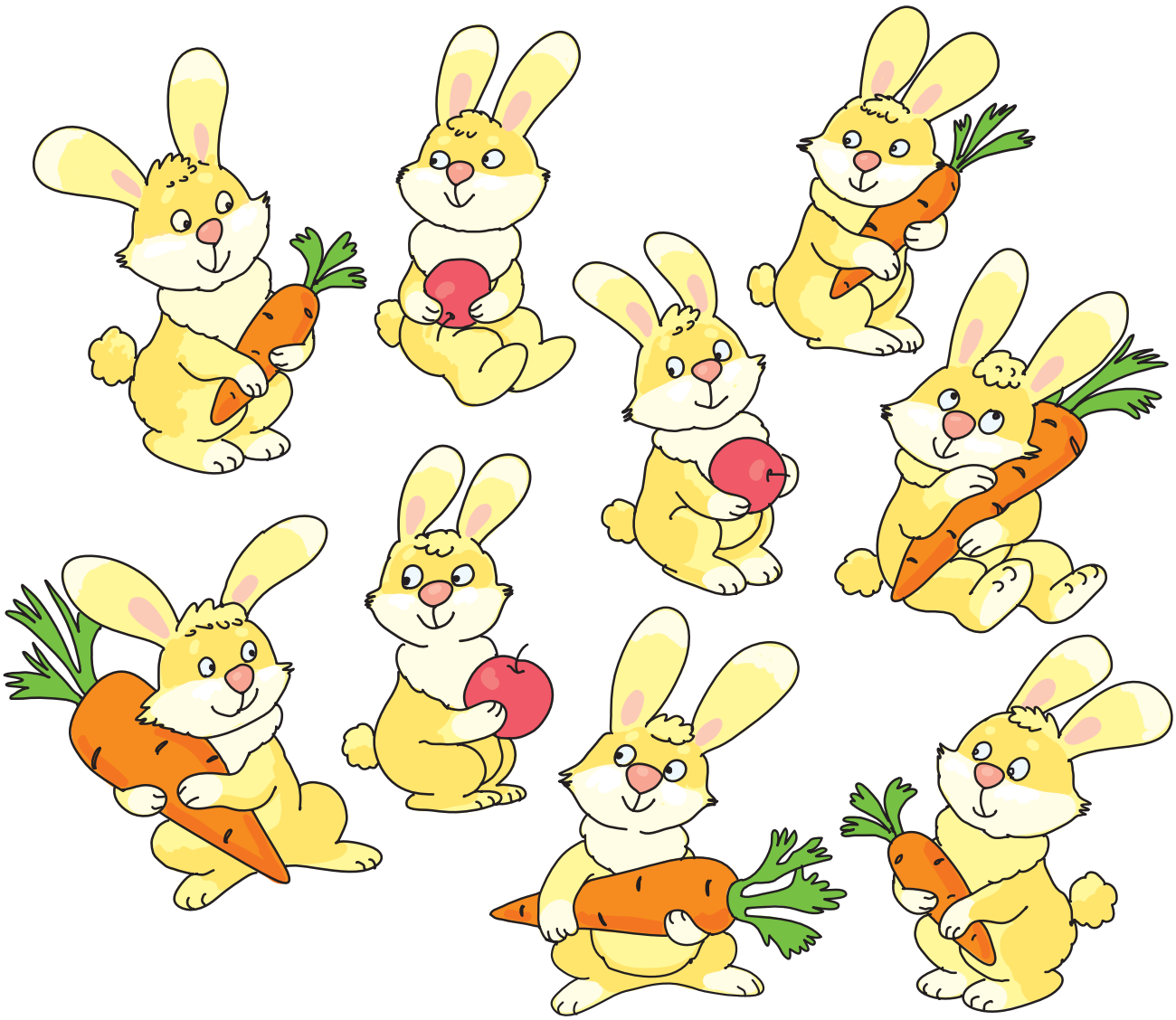

• Сосчитай зайчиков с морковками и зайчиков с яблоками. Обведи цветным карандашом цифры, соответствующие количеству яблок и морковок.
• Ответь, чего больше — яблок или морковок. Какая цифра обозначает большее количество?

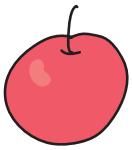

• Пересчитай всех зайцев, найди соответствующую цифру и обведи её.

3 5 7

4 6

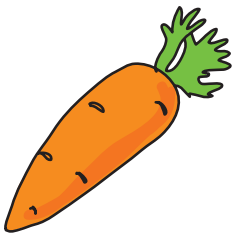

6 8

5 7 9